44 Axes de symétrie (2)

date .....

1

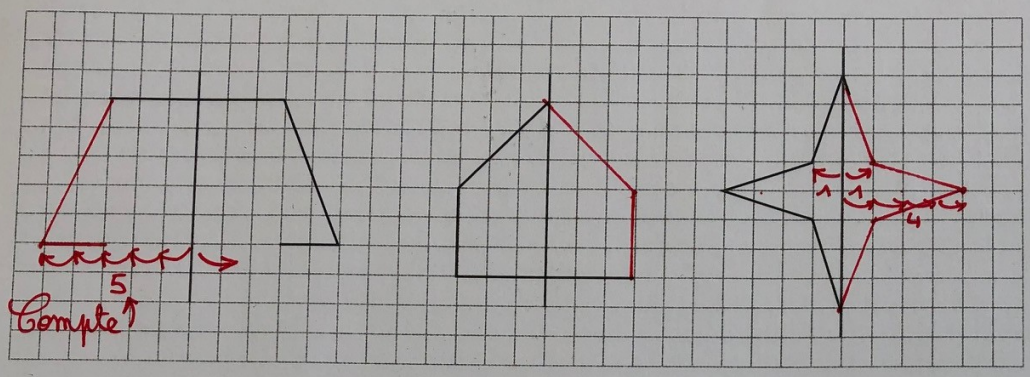

Complète ces figures pour que la droite bleue soit un axe de symétrie.

2

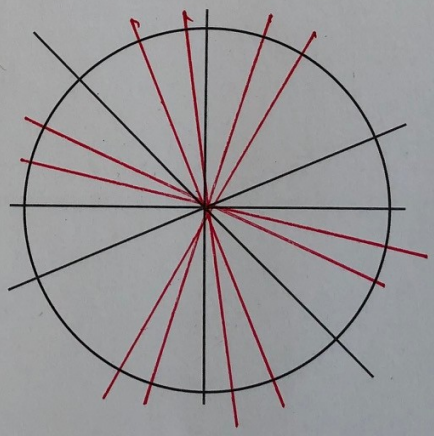

Tous les axes de symétrie de ce cercle sont-ils tracés ? **Justifie** ta réponse.

Non, un cercle a une infinité d'axes de symétrie.

3

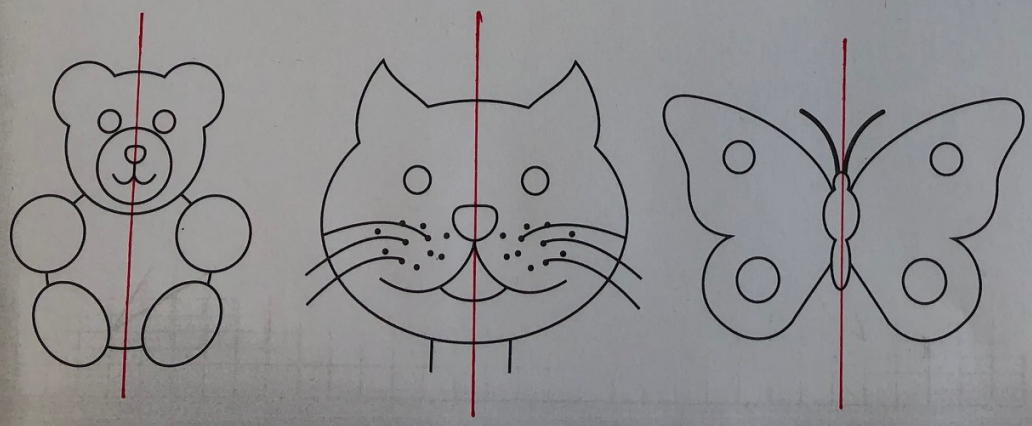

a. Trace l'axe de symétrie de chaque figure.
b. Colorie les figures.

43 Axes de symétrie (1)

date .....

1

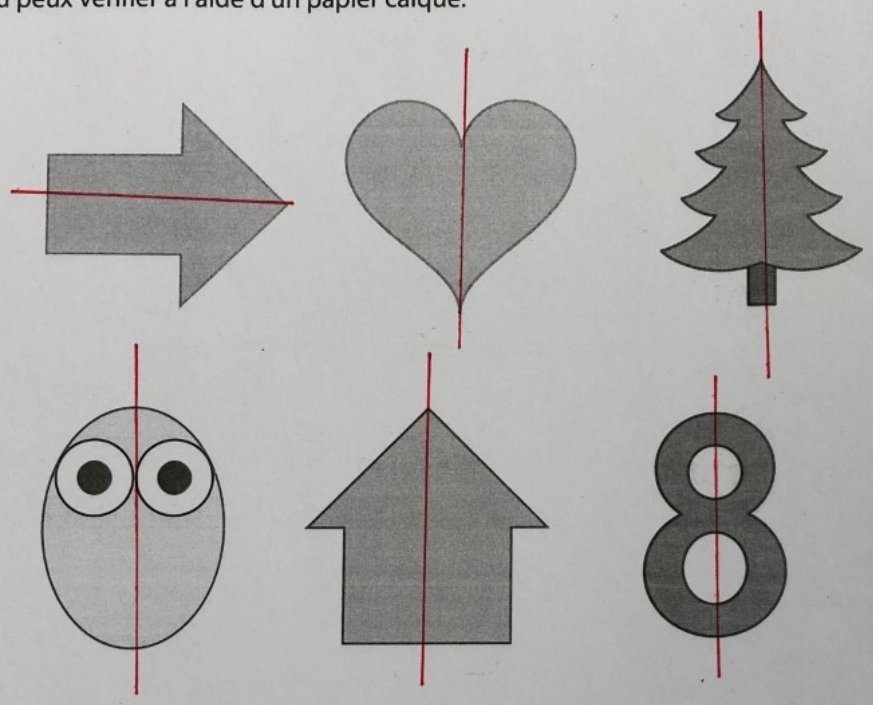

Trace l'axe de symétrie de chaque figure.
Tu peux vérifier à l'aide d'un papier calque.

2

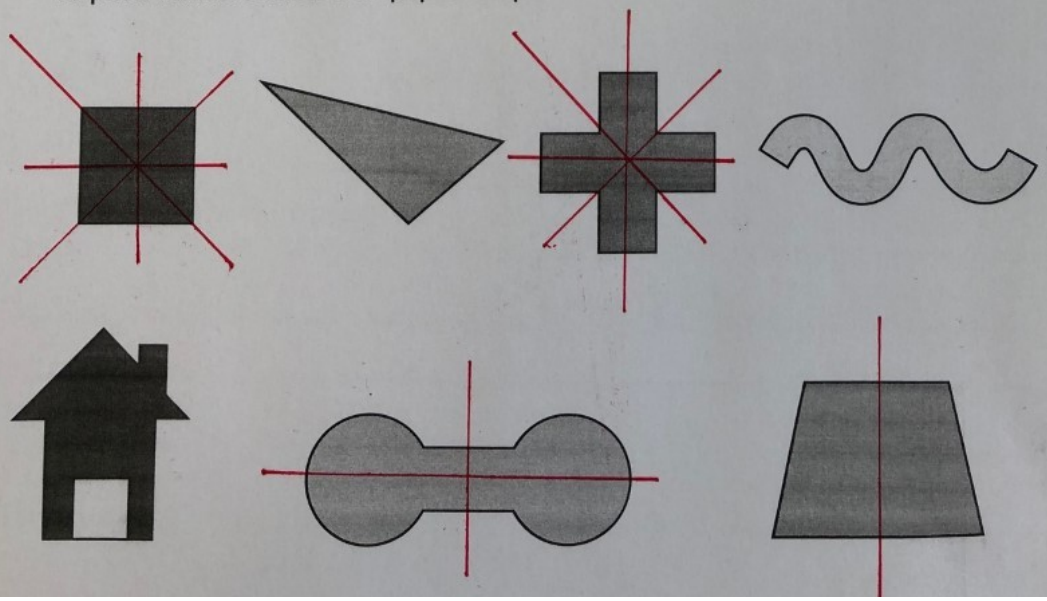

Trace l'axe ou les axes de symétrie de chaque figure.
Tu peux vérifier à l'aide d'un papier calque.